Úloha 2a

Pod akou strechou je v lete najmenej teplo? Závisí to od toho, aká šikmá je strecha?

Predpoklad		
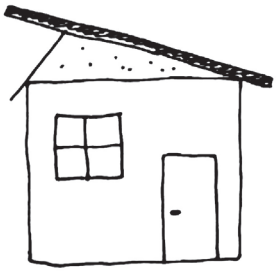	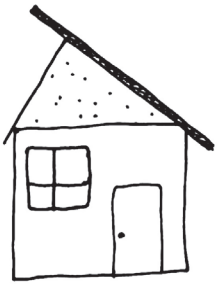	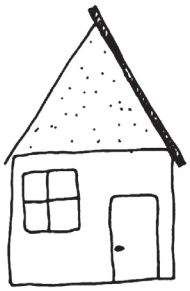
Zistenia (overenie predpokladu):		