Úloha 21

Ktoré auto pôjde z kopca rýchlejšie (ktoré bude pod kopcom prvé) – bez nákladu alebo s nákladom? Závisí to od dĺžky dosky, po ktorej sa autá posúvajú?

50 cm doska	Predpoklad	Overenie
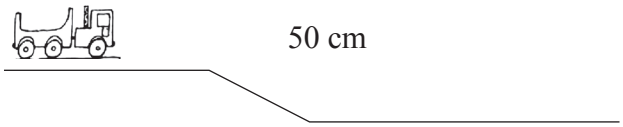		
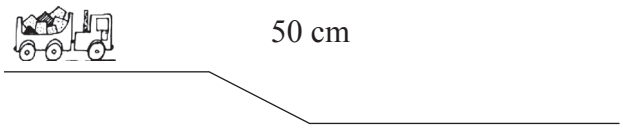		
300 cm doska	**Predpoklad**	**Overenie**
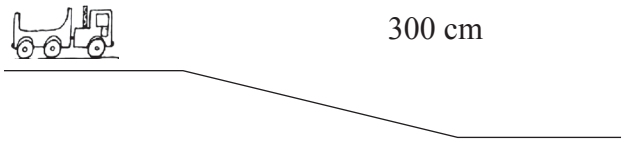		
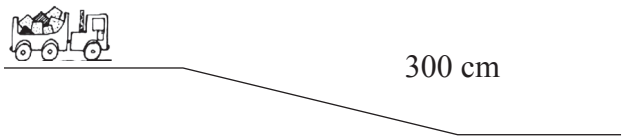		
Záver:		