8.2 VZŤAHY MEDZI ORGANIZMAMI

Úloha 1

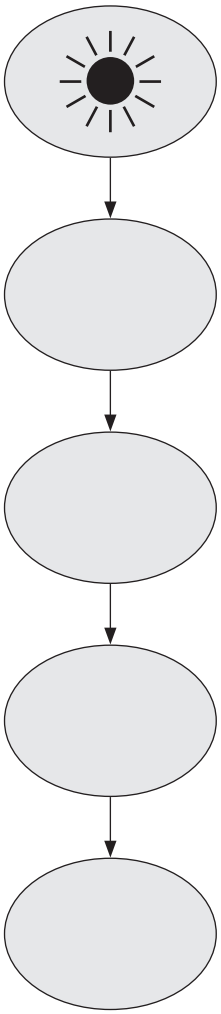

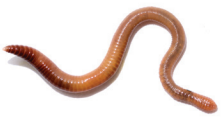

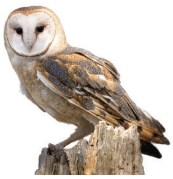

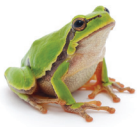

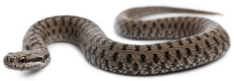

A) Prezrite si obrázky pod schémou. Popremýšľajte, ktoré obrázky by ste doplnili do prázdnej schémy tak, aby ste vytvorili potravový reťazec:

B) Prezrite si nasledujúce obrázky a pokúste sa teraz sami vytvoriť potravový reťazec, ktorý zakreslite/zapíšte do tabuľky pod obrázkami. Pokúste sa použiť čo najviac obrázkov:

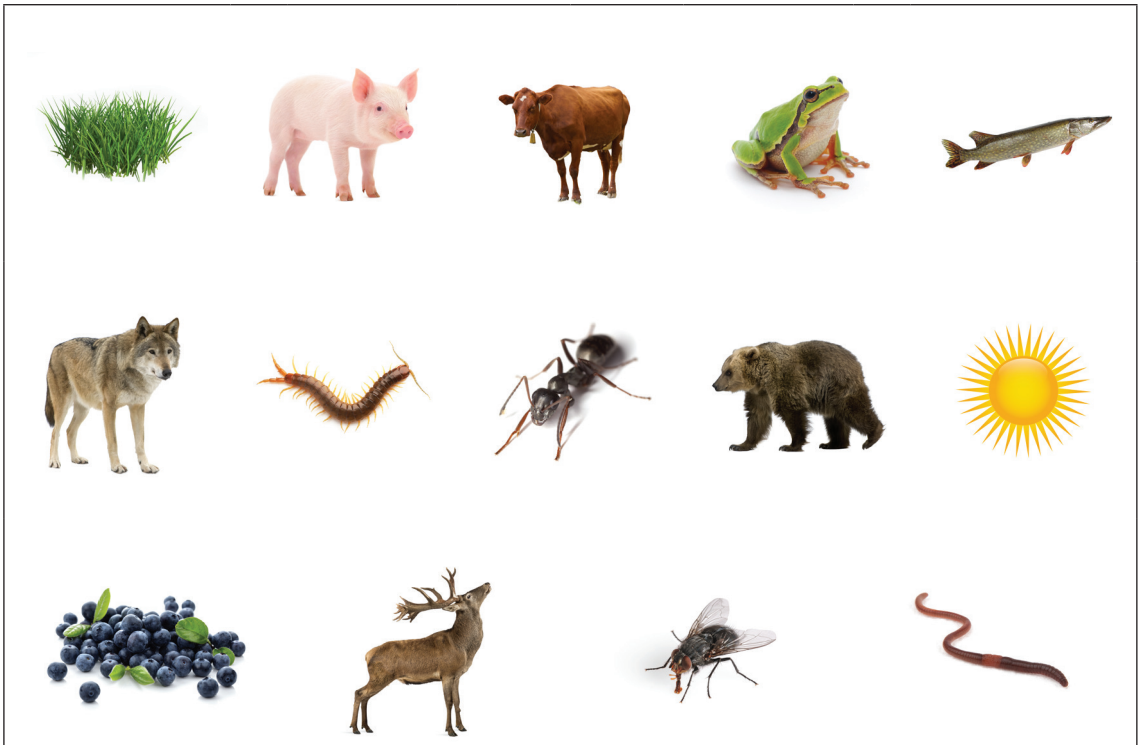

Potravový reťazec:

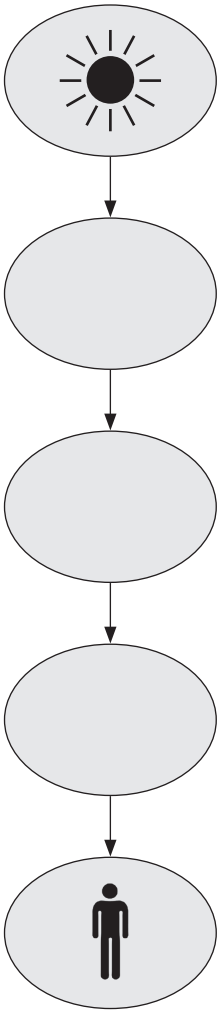

C) Pokúste sa vytvoriť vlastný potravový reťazec, do ktorého zaraďte aj človeka.
Môžete použiť nasledujúcu schému alebo si môžete vytvoriť vlastný návrh schémy:

Pokúste sa vytvoriť záver svojho skúmania: